すきるまドリル　４年生

直方体と立方体 ③

月　　日

答え

名前

1

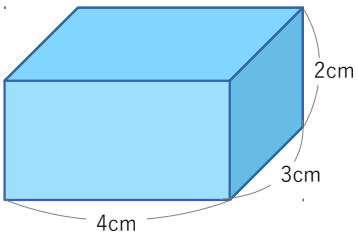

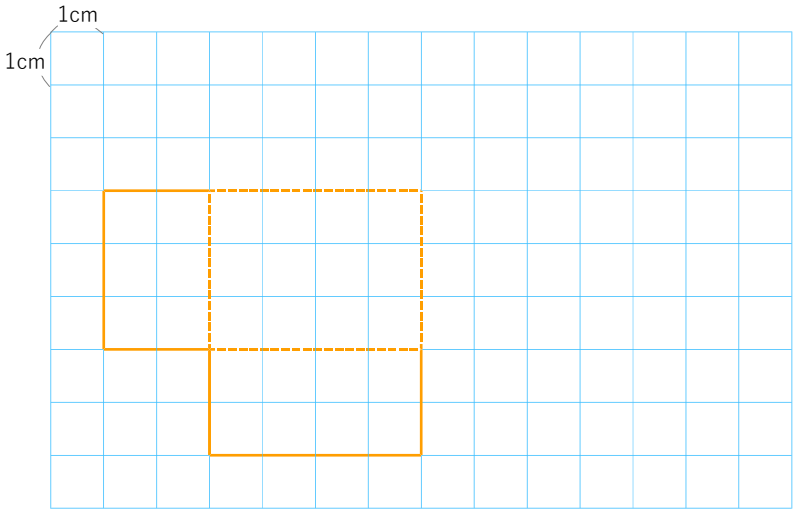

次の直方体のてんかい図のつづきをかきましょう。

2

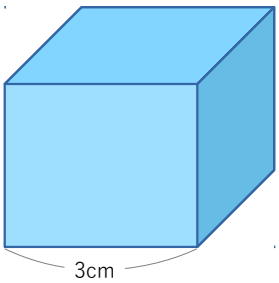

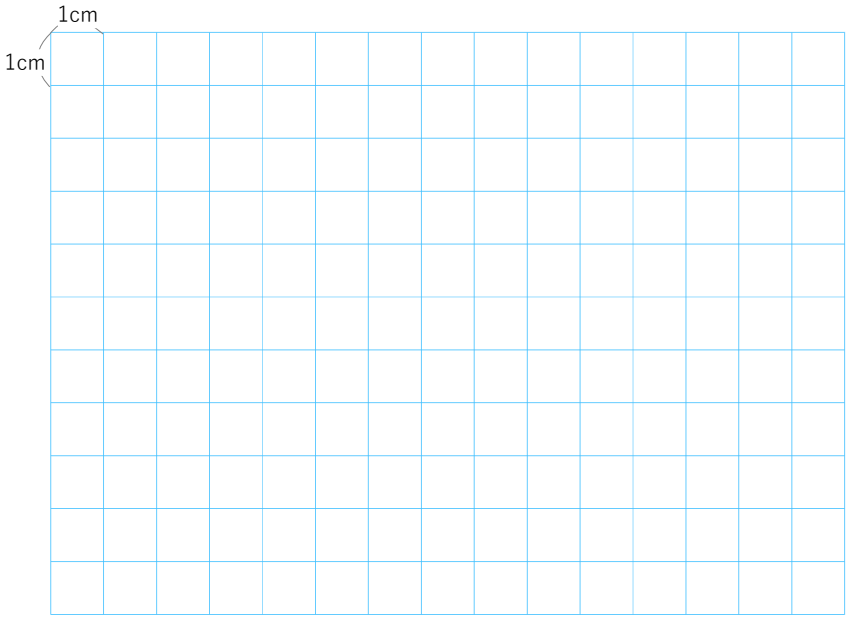

次の立方体のてんかい図をかきましょう。

3

次の①～④のうち，立方体の展開図に○をつけましょう。

①
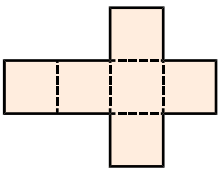

②
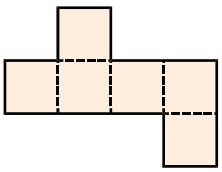

③
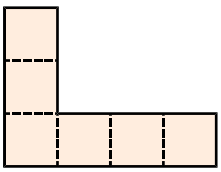

④
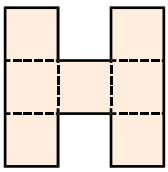